Soubor připravených Concept Cartoons pro volné použití ve výuce – Příloha diplomové práce

Autor: Daniela Šípová

Obsah

Ozdobná tapeta 2
Barevná dřívka 3
Odraz budíku v zrcadle 4
Papírový drak 5
Dlaždice 6
Kulečníkové koule 7
Jezero 8
Televize a úhlopříčka 9
Šikmá věž 10
Plošina do klece 11

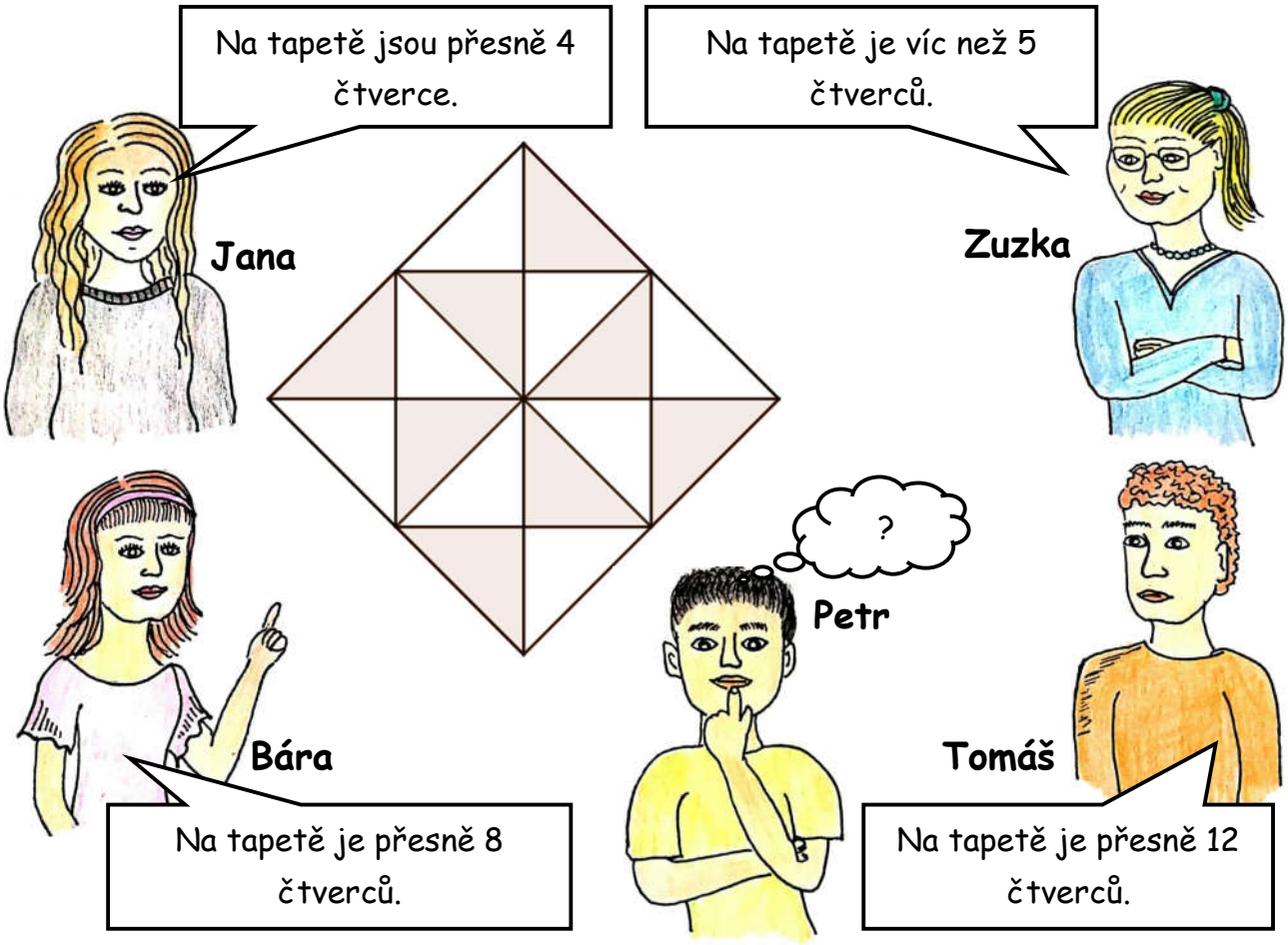

Ozdobná tapeta			
Téma:	Opakování z 1. - 5. ročníku Čtverec	**Ročník:**	6.

Ozdobná tapeta je složena ze 16 stejných trojúhelníků. Kolik čtverců se v ní skrývá?

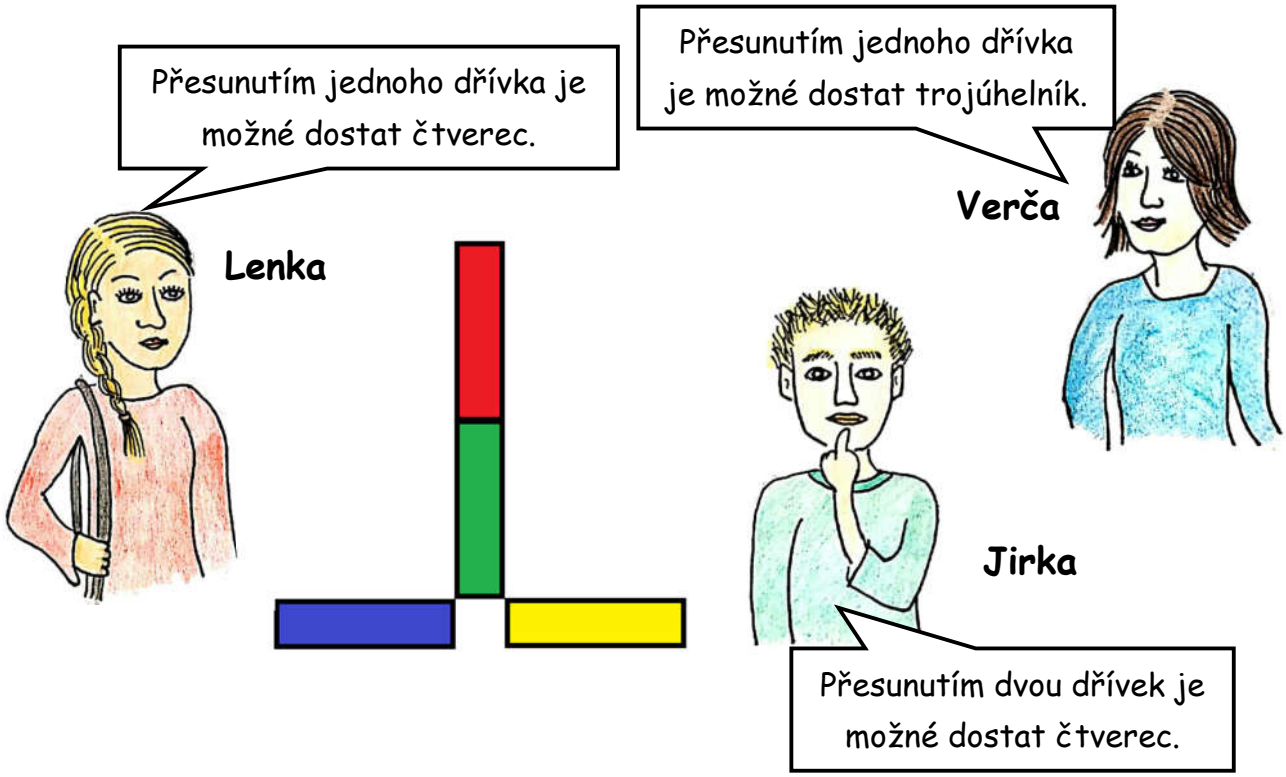

Barevná dřívka			
Téma:	Opakování z 1. - 5. ročníku, Čtverec	**Ročník:**	6.

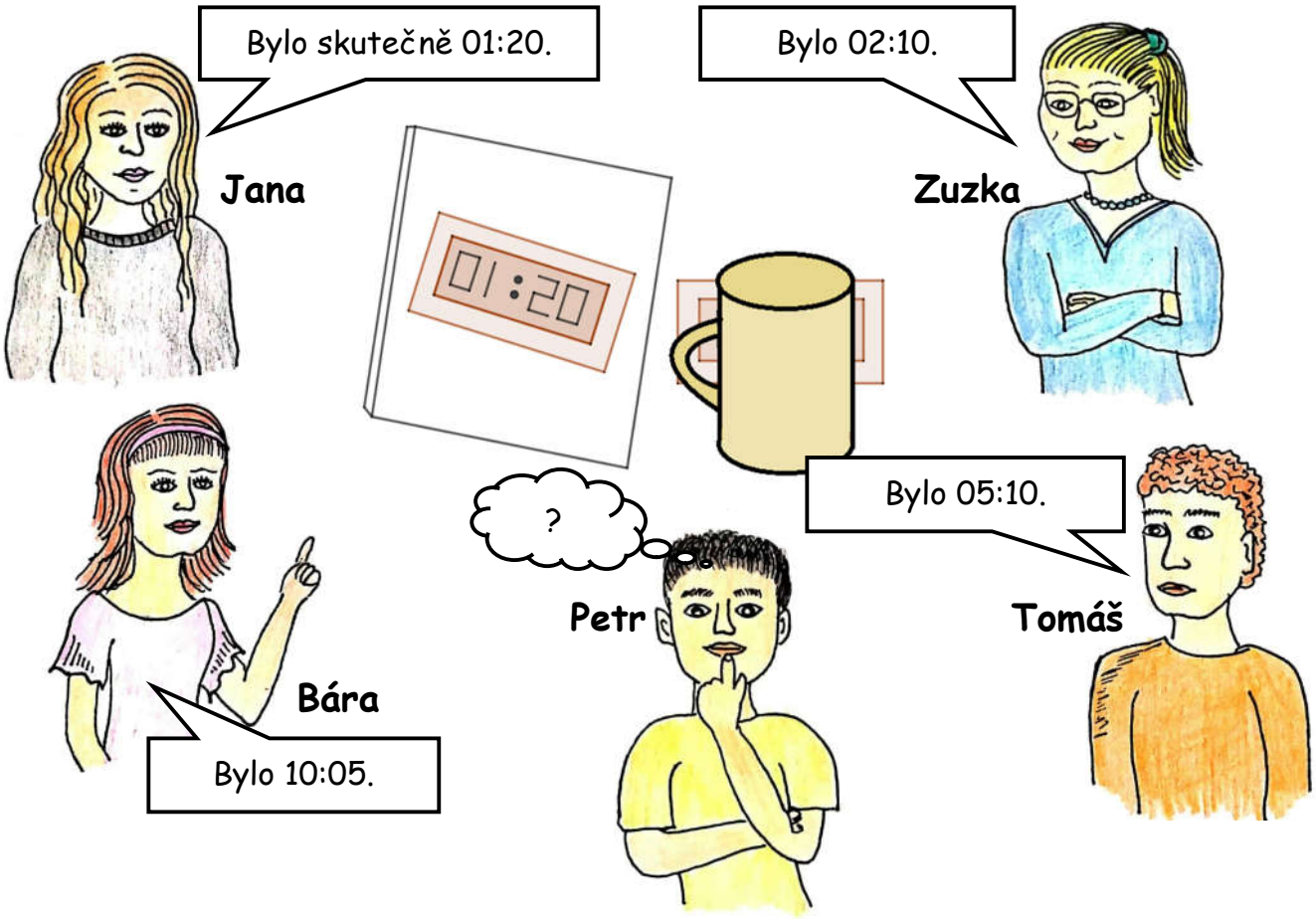

Odraz budíku v zrcadle

Téma:	Osová souměrnost	**Ročník:**	6.

Znenadání ses probudil a uviděl odraz digitálního budíku v zrcadle. Kolik hodin bylo ve skutečnosti?

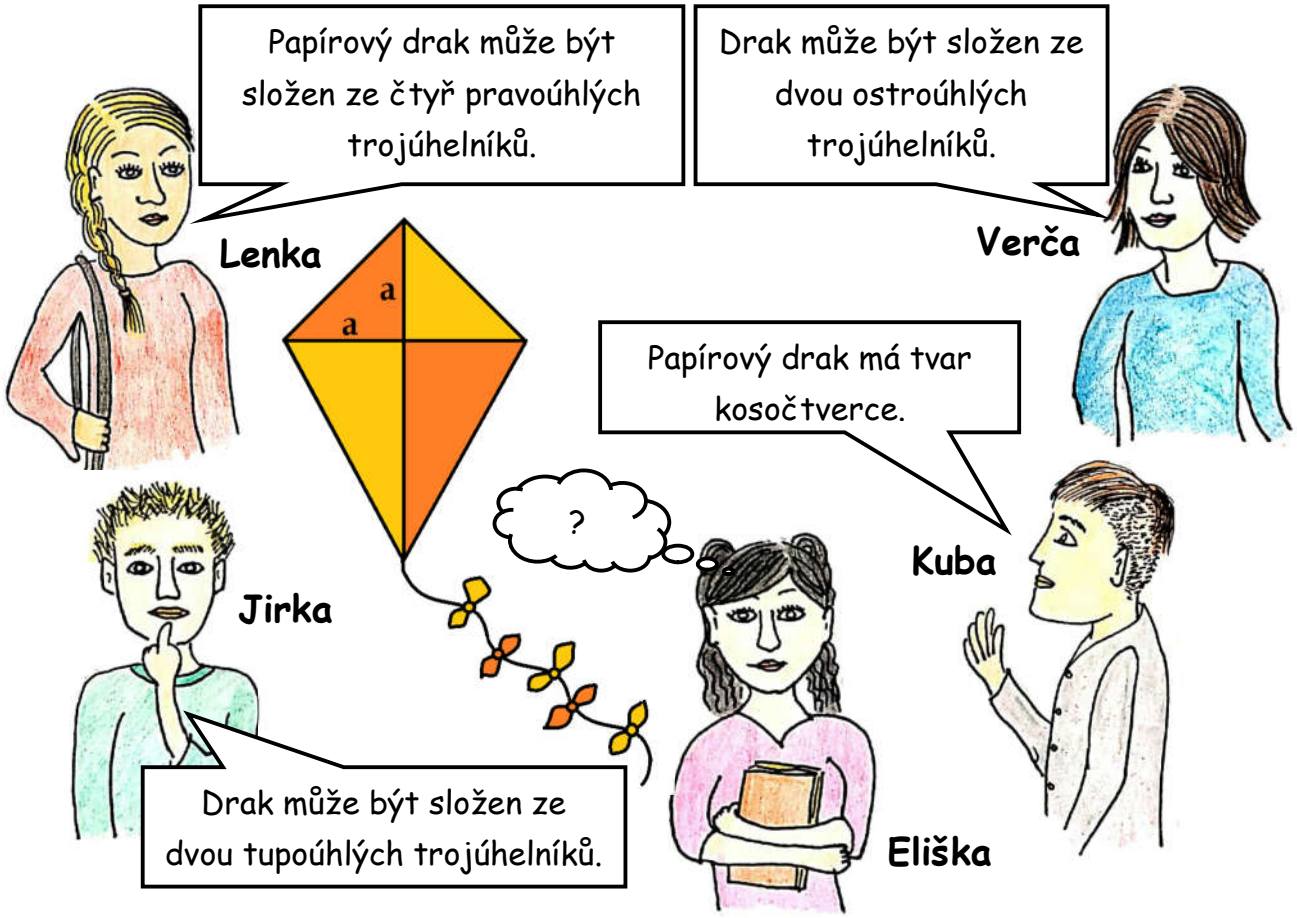

Papírový drak

Téma:	Druhy trojúhelníků, kosočtverec	**Ročník:**	6.

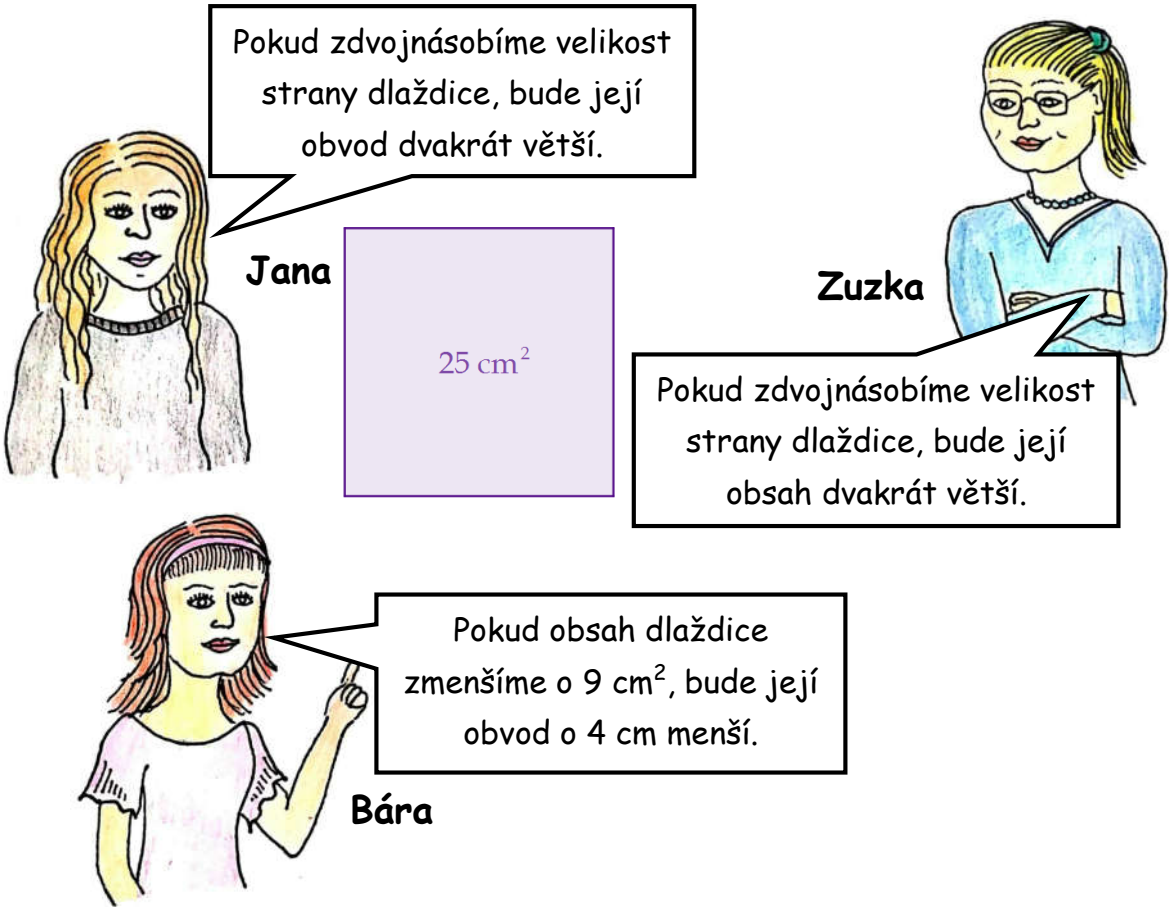

Dlaždice

Téma: Obvod a obsah čtverec **Ročník:** 6.

Obsah čtvercové dlaždice je 25 cm².

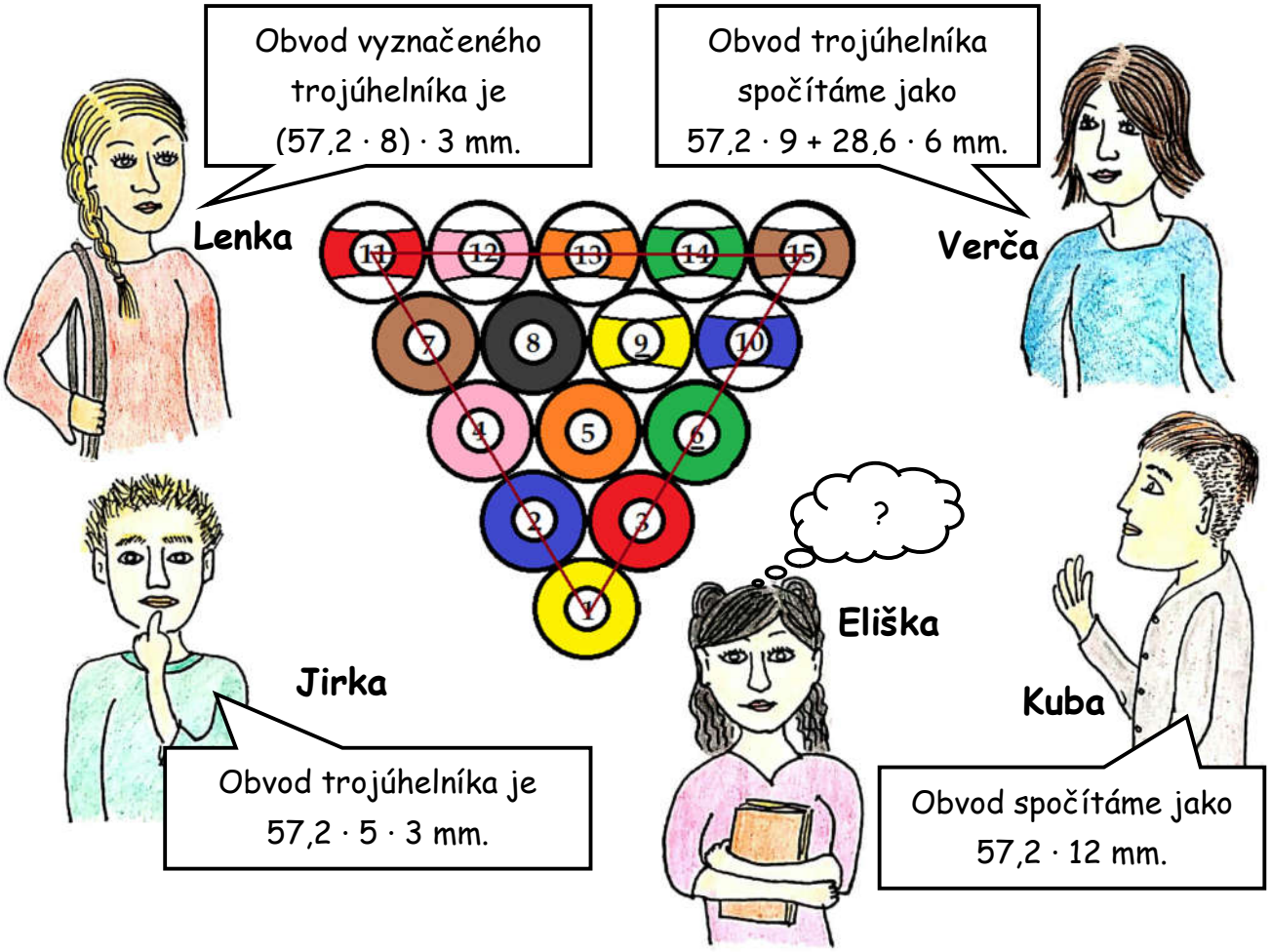

Kulečníkové koule			
Téma:	Poloměr a průměr kružnice, desetinná čísla, obvod trojúhelníka	**Ročník:**	6.

Standardní průměr kulečníkové koule je 57,2 mm. Jak spočítáme obvod trojúhelníka, jehož vrcholy leží ve středech kulečníkových koulí?

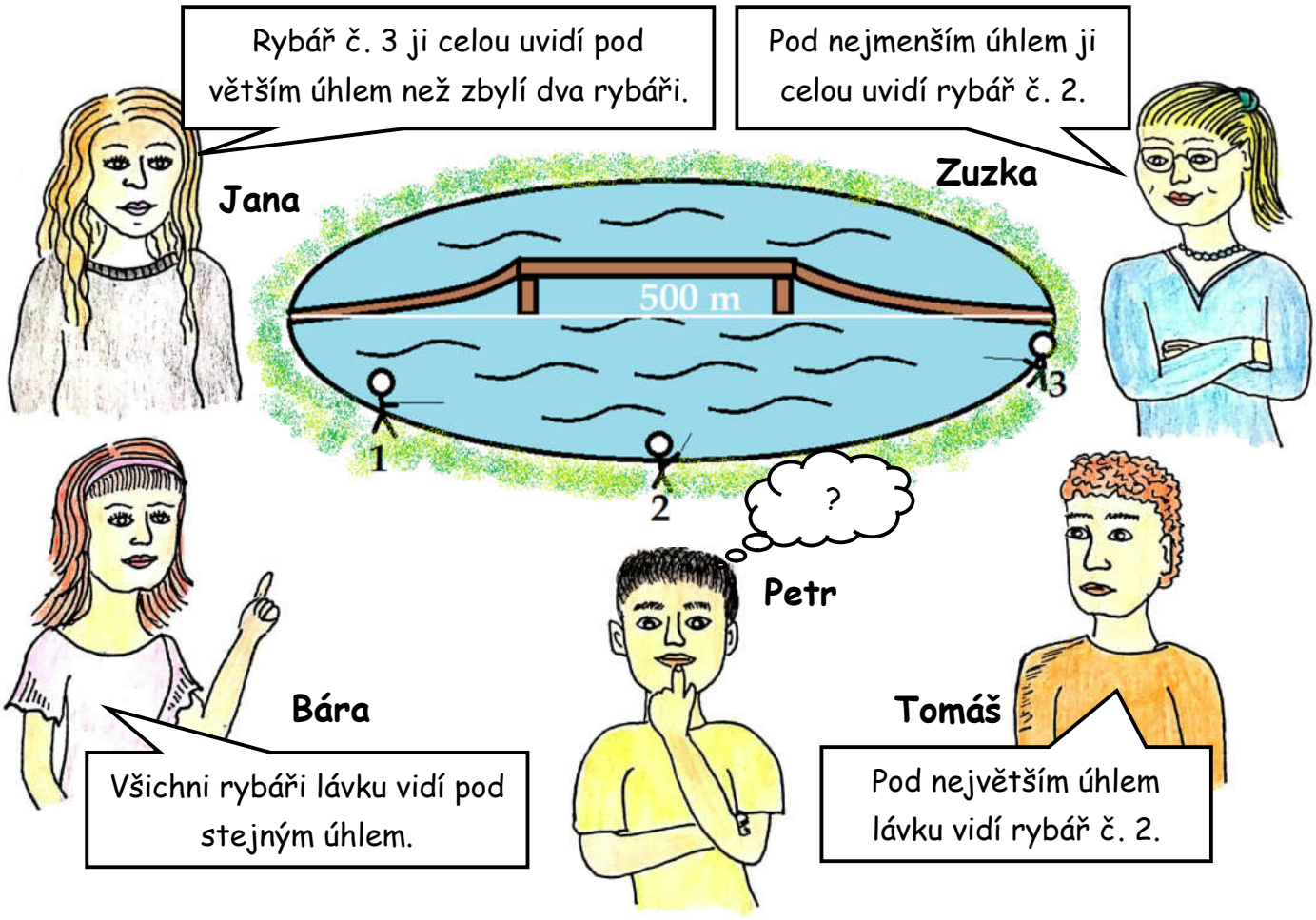

Jezero

Téma: Thaletova věta **Ročník:** 8.

Středem kruhového jezera vede dřevěná lávka.

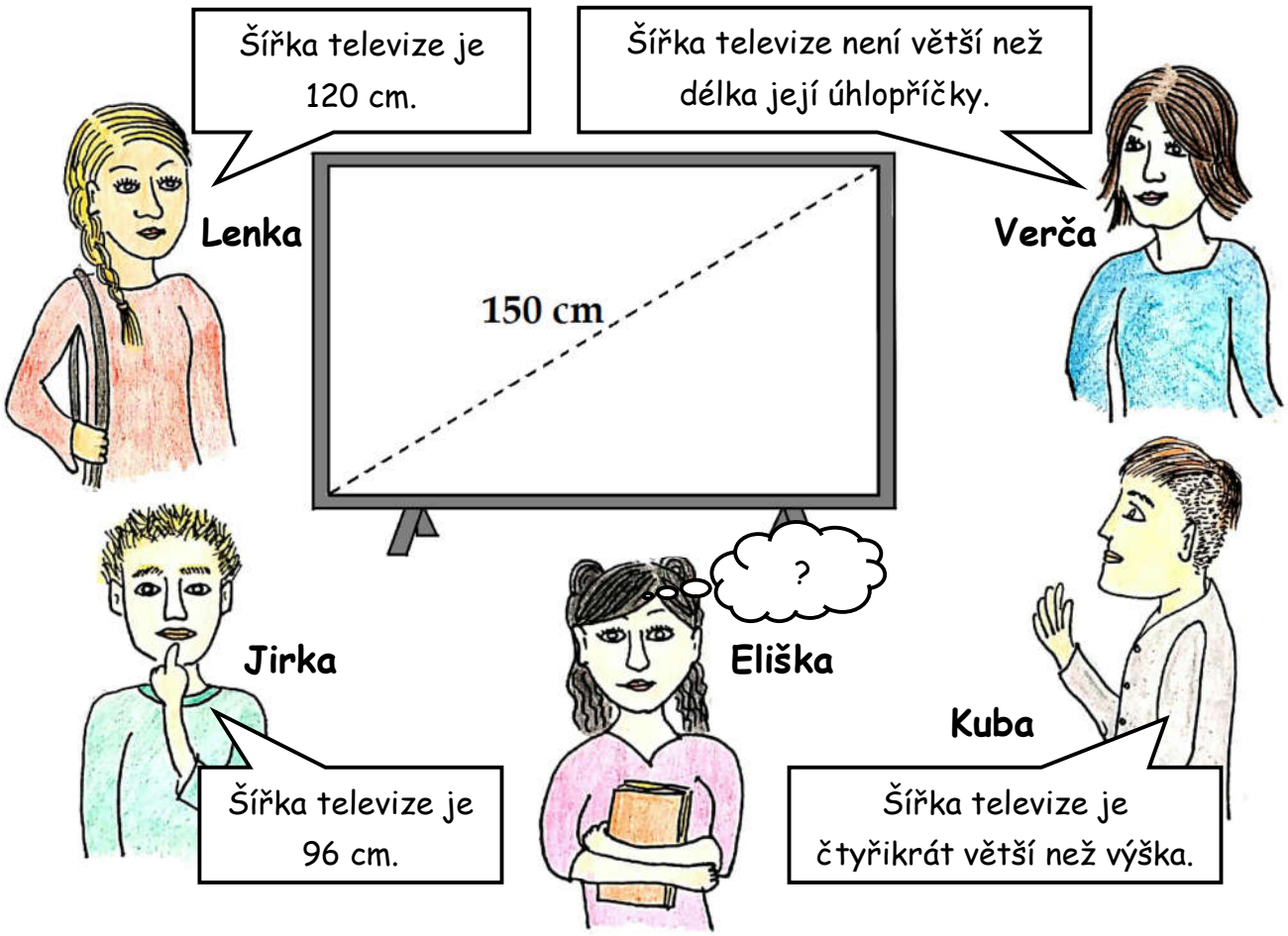

Televize a úhlopříčka			
Téma:	Pythagorova věta, poměr, lineární rovnice s jednou neznámou	**Ročník:**	8.

Šířka a výška televize jsou v poměru 4 : 3. Co platí pro šířku televize?

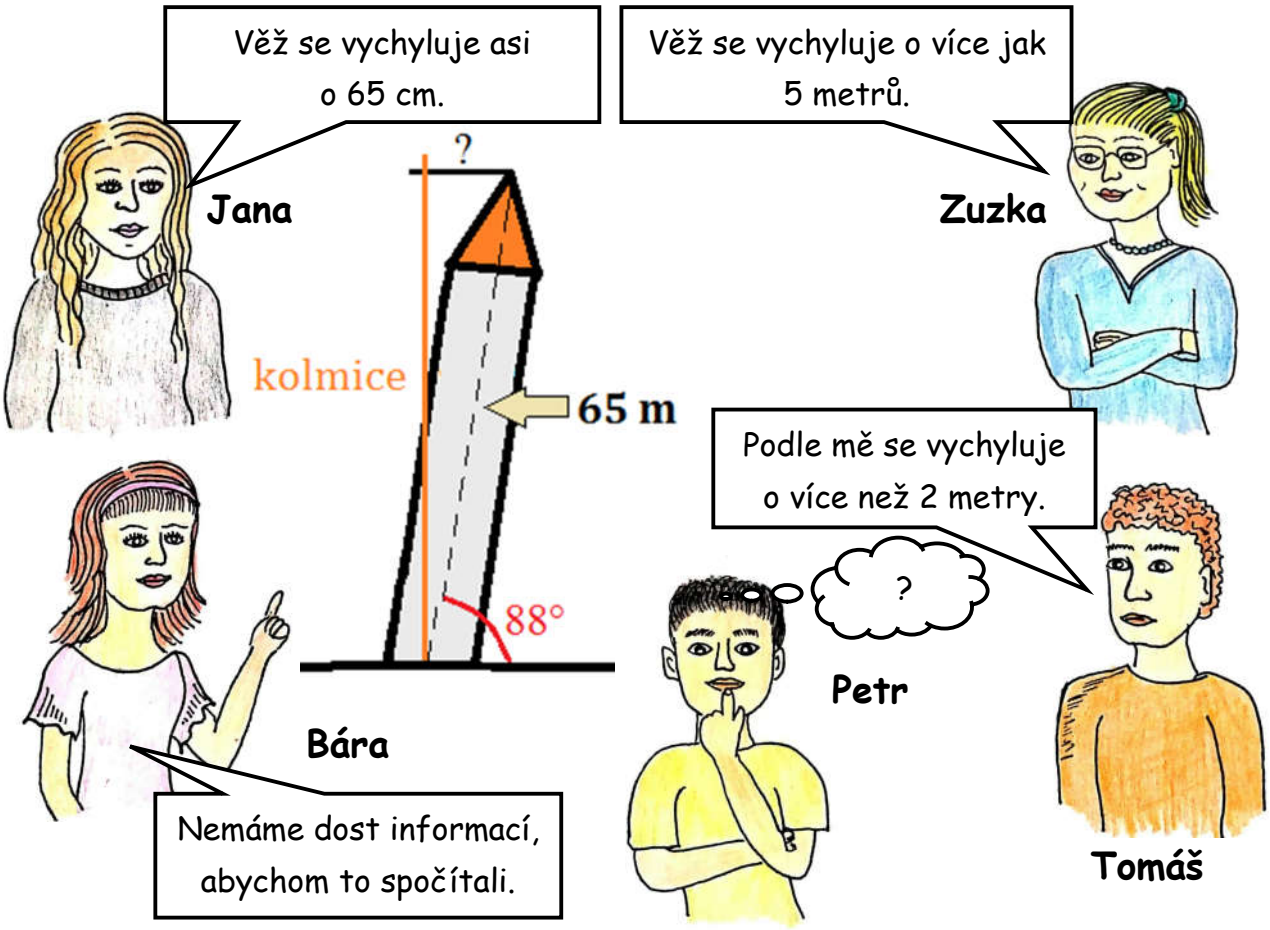

Šikmá věž		
Téma:	Podobnost, goniometrické funkce	**Ročník:** 9.

V Ústí nad Labem se nachází nejšikmější věž ve střední Evropě. O kolik centimetrů/metrů se vychyluje od kolmice?

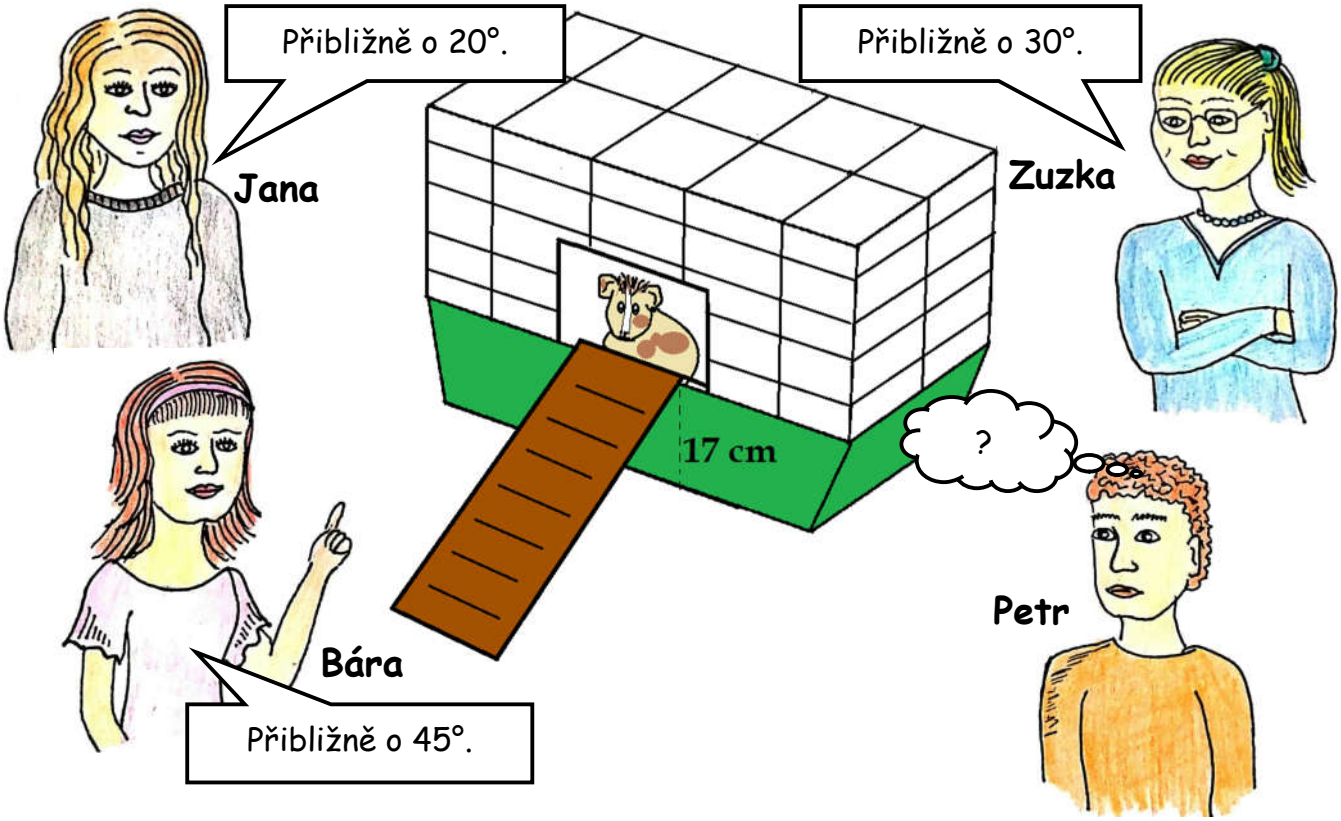

Plošina do klece			
Téma:	Podobnost, goniometrické funkce	**Ročník:**	9.

Plošina do klece morčat měří 0,5 m. O kolik stupňů je plošina nakloněná vzhledem k vodorovné podlaze?